









Semejanzas  
¿En qué se parecen una ballena y un perro?



Matrices





























	
	?

¿Cuál es la alternativa que completa la matriz?

				
1	2	3	4	5

Cancelación

	
---	--

Quando diga «adelante», dibuja una línea que atraviese cada cuadrado rojo y cada triángulo amarillo

Figura 6.7\*\*—Algunos ejemplos de pruebas del test de Wechsler: semejanzas, matrices y cancelación.